Симетрја

13.4.2020

Симетријата ја среќаваме во природата, кај човекот, животните, растенијата. Но, ја среќаваме и кај предметите и објектите кои ги создава човекот.

1.

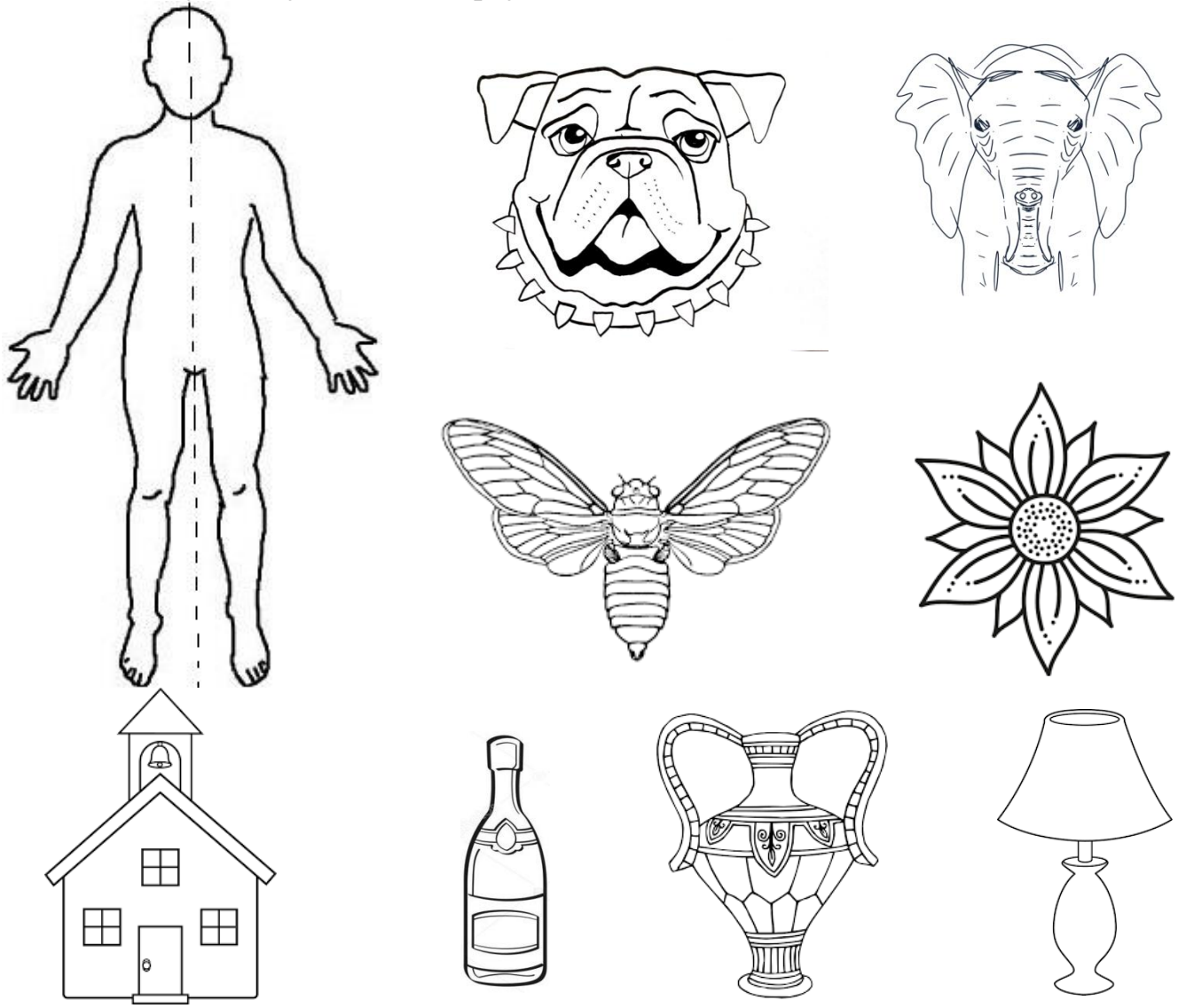

Повлечете ја линијата на симетрија.

2.

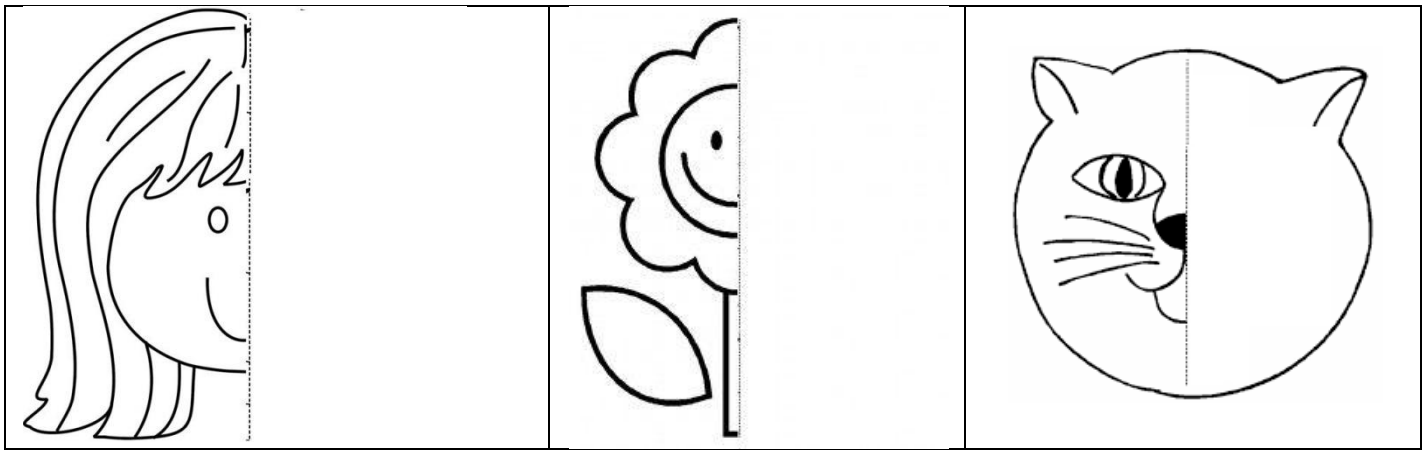

Доврши ги цртежите. Внимавај сликите да бидат симетрични!

3.

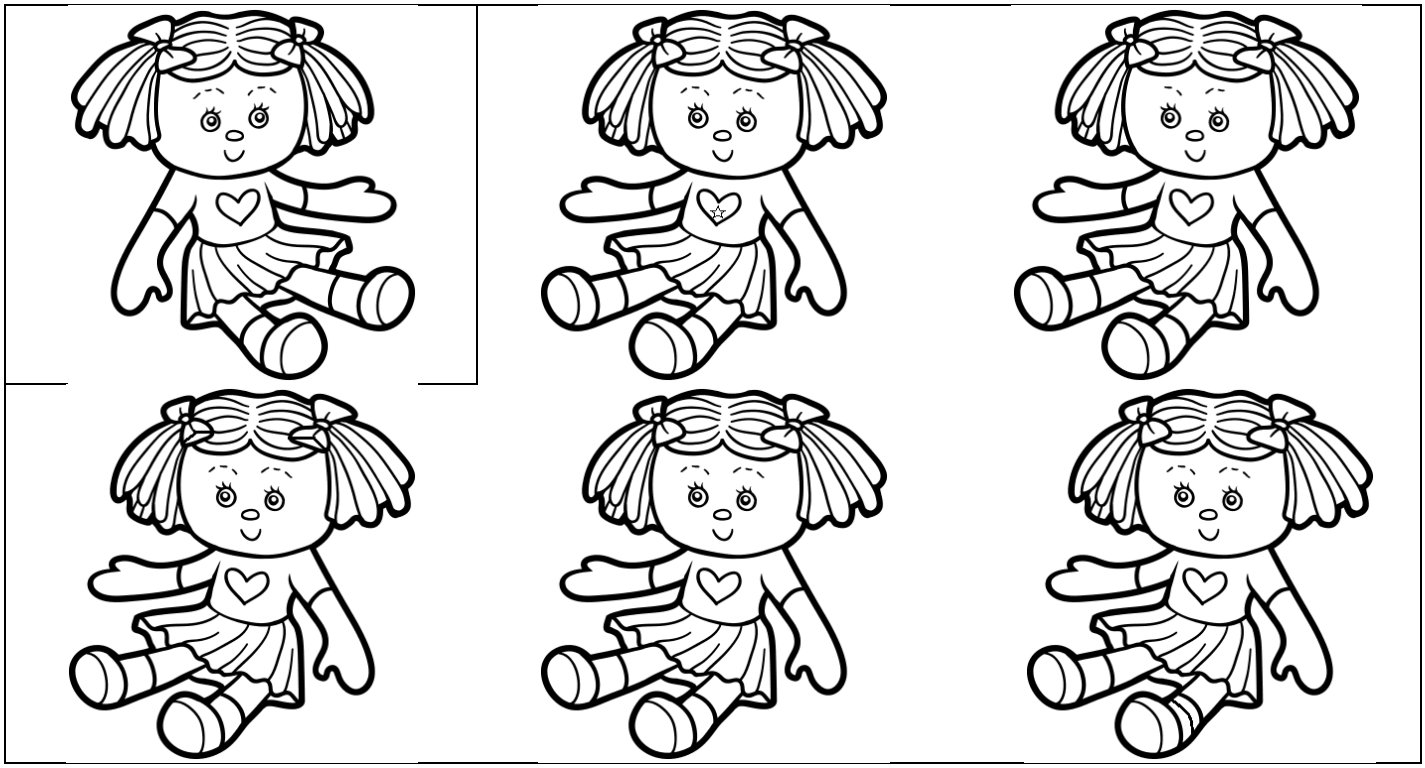

Само една од сликите на куклата во ограниченото поле е нејзина рефлексија (одраз во огледалото). Пронајди која е таа!

4. Повлечи ги линиите на симетрија кај рамнинските фигури и запиши колку линии на симетрија има секоја од нив!

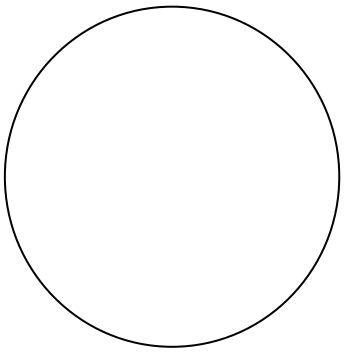

_____

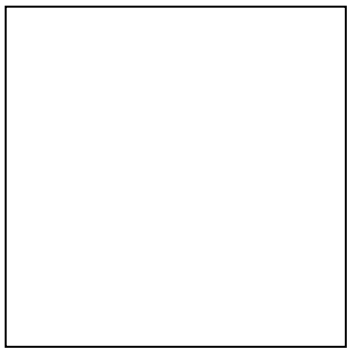

_____

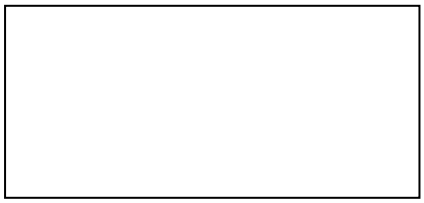

_____

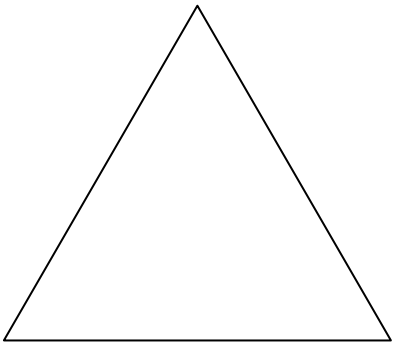

_____

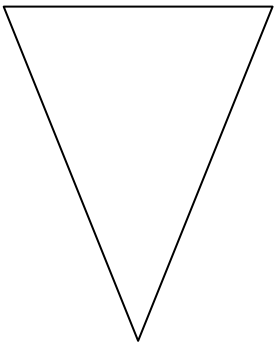

_____

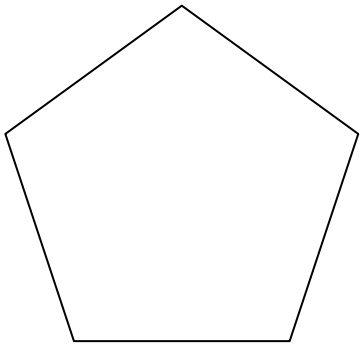

_____

име и презиме_____